ÔN TẬP CUỐI NĂM

Bài 40: Ôn tập hình học và đo lường

KHỞI ĐỘNG

youtube.com/pompom4kidsvietnam

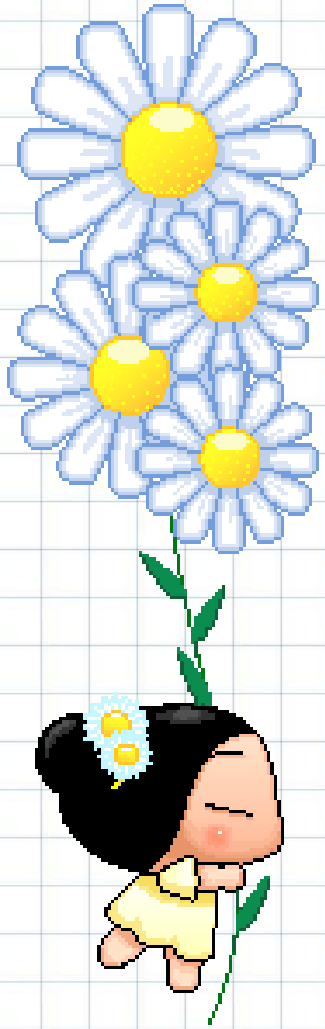

LUYỆN TẬP

1 a. Những hình nào dưới đây là khối lập phương?

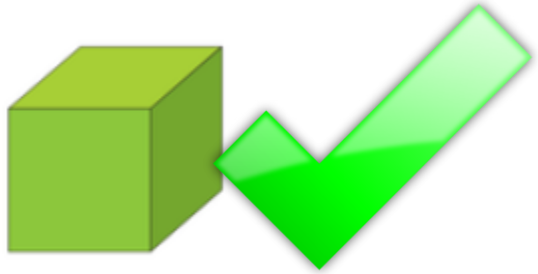

A

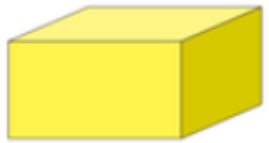

B

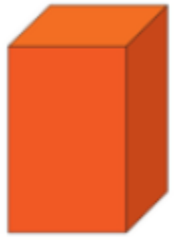

C

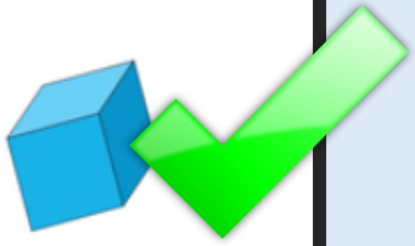

D

1 b. Những hình nào dưới đây là khối hộp chữ nhật?

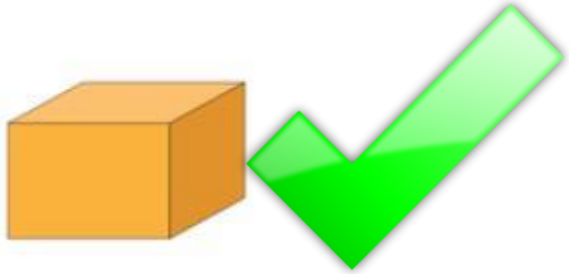

A

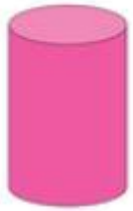

B

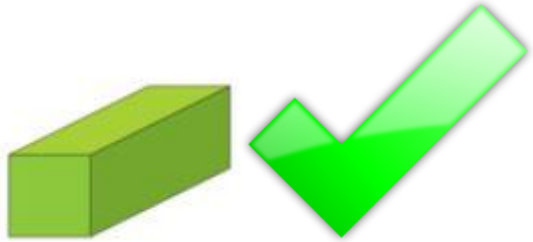

C

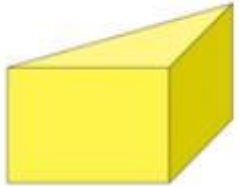

D

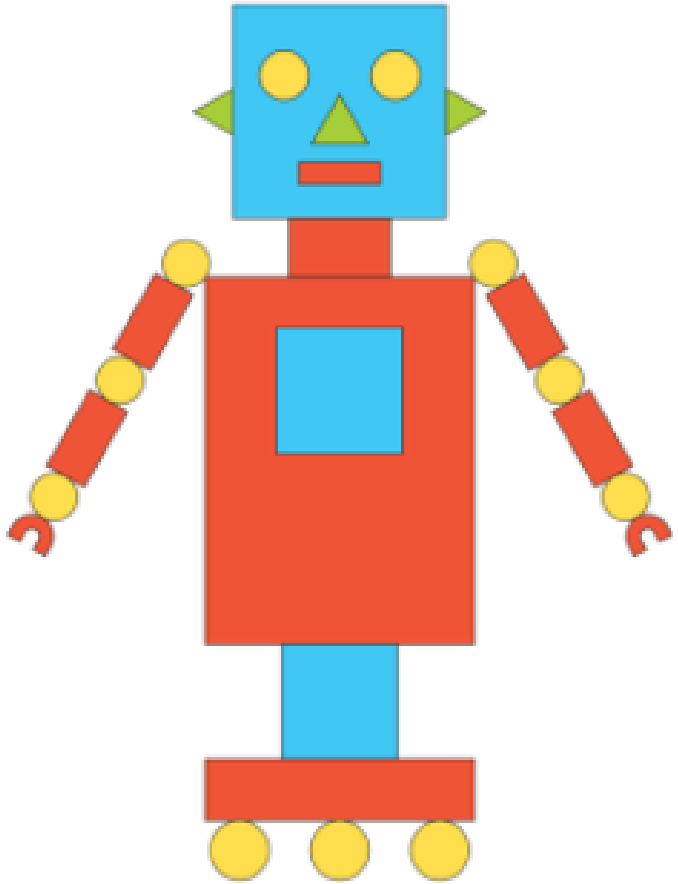

2 Xem hình sau rồi tìm số hình thích hợp.

Hình	Số hình
	3
	8
	11
	3

3 a) Lấy 9 que tính xếp thành hình bên.

b) Hình bên có mấy hình tam giác?

5 hình tam giác

c)

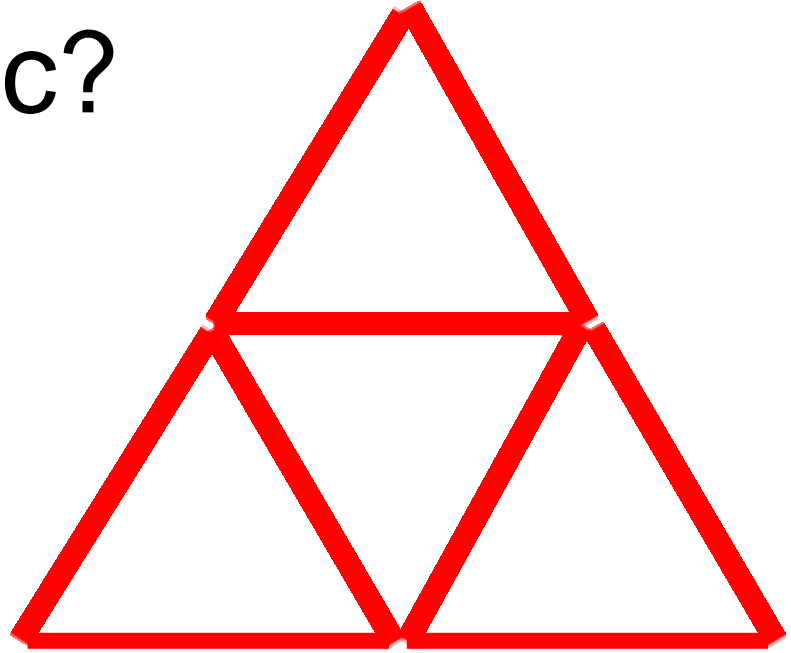

Nhấc ra 2 que tính để hình còn lại có 2 hình tam giác?

3 c)

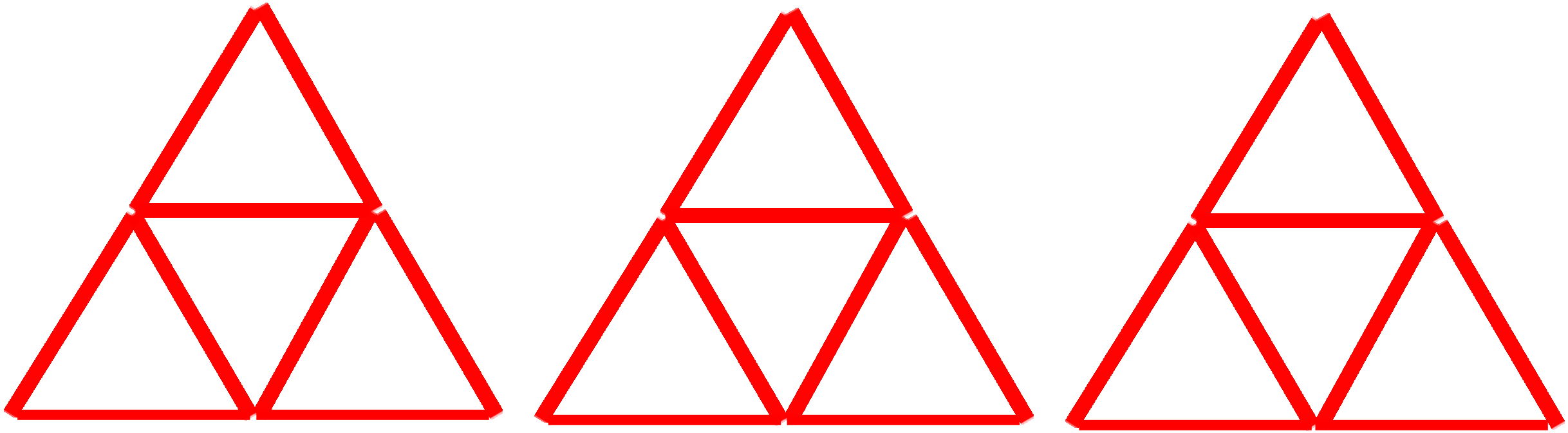

Nhấc ra 2 que tính để hình còn lại có 2 hình tam giác?

4 Tìm hình thích hợp điền vào dấu “?”

a)

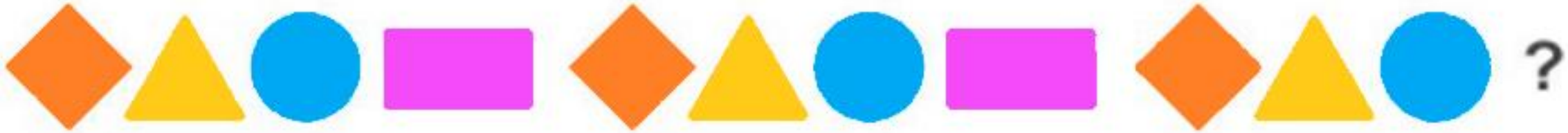

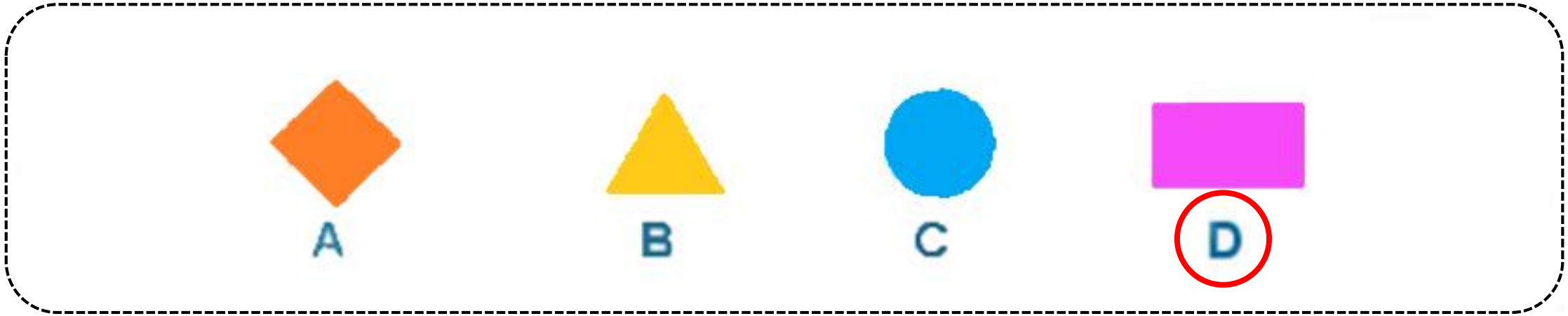

4 Tìm hình thích hợp điền vào dấu “?”

b)

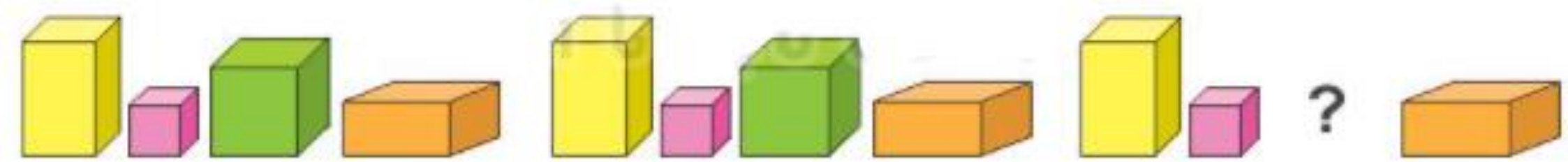

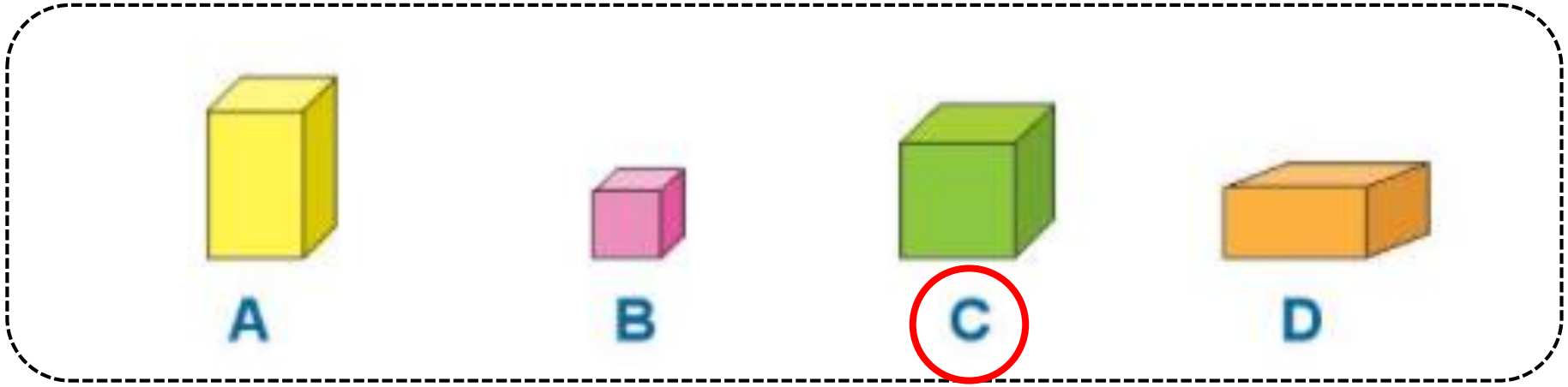

Tạm biệt
và hẹn gặp lại